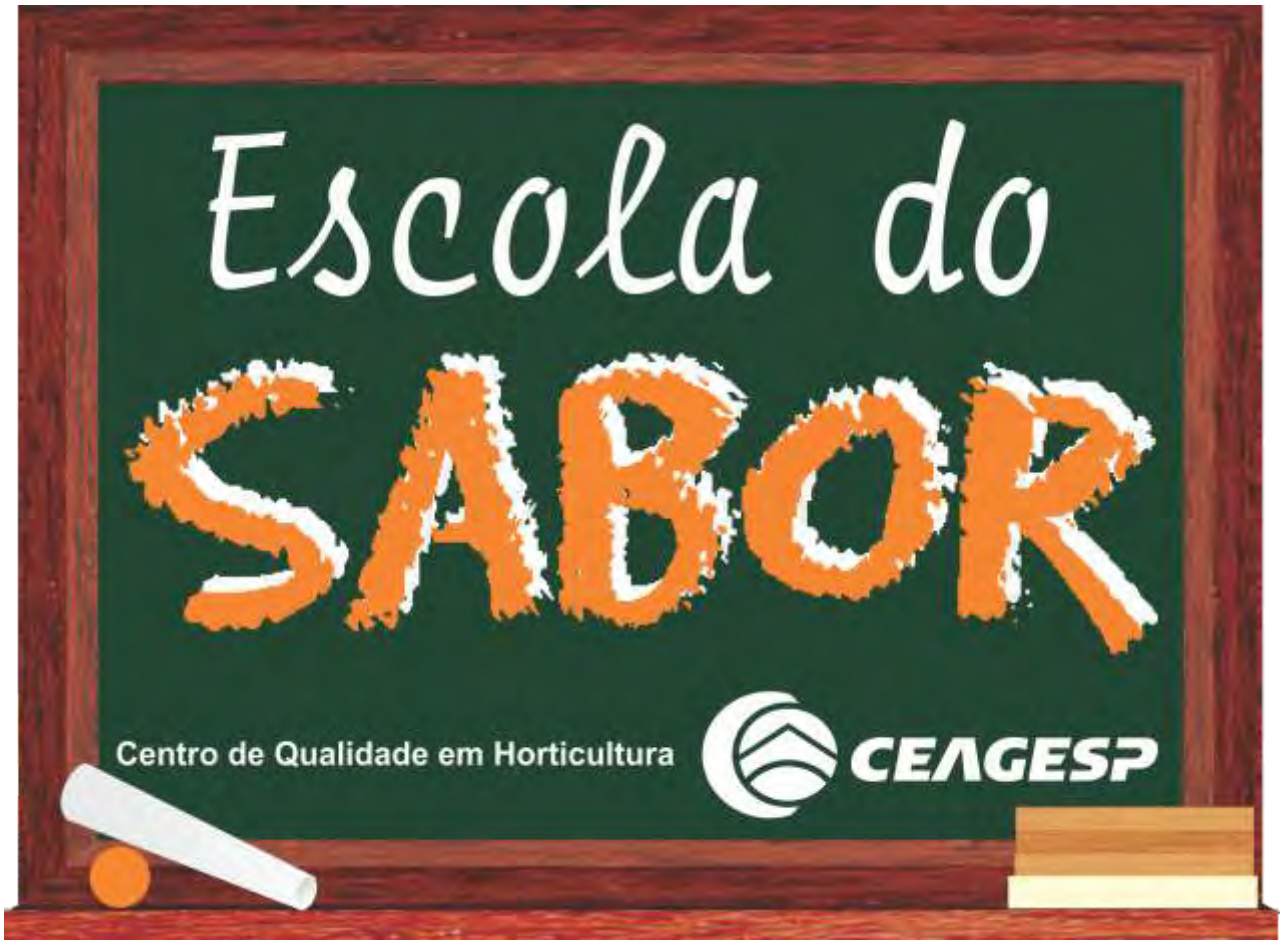
Escola do
SABOR
Centro de Qualidade em Horticultura
CEAGESP

LABIRINTO

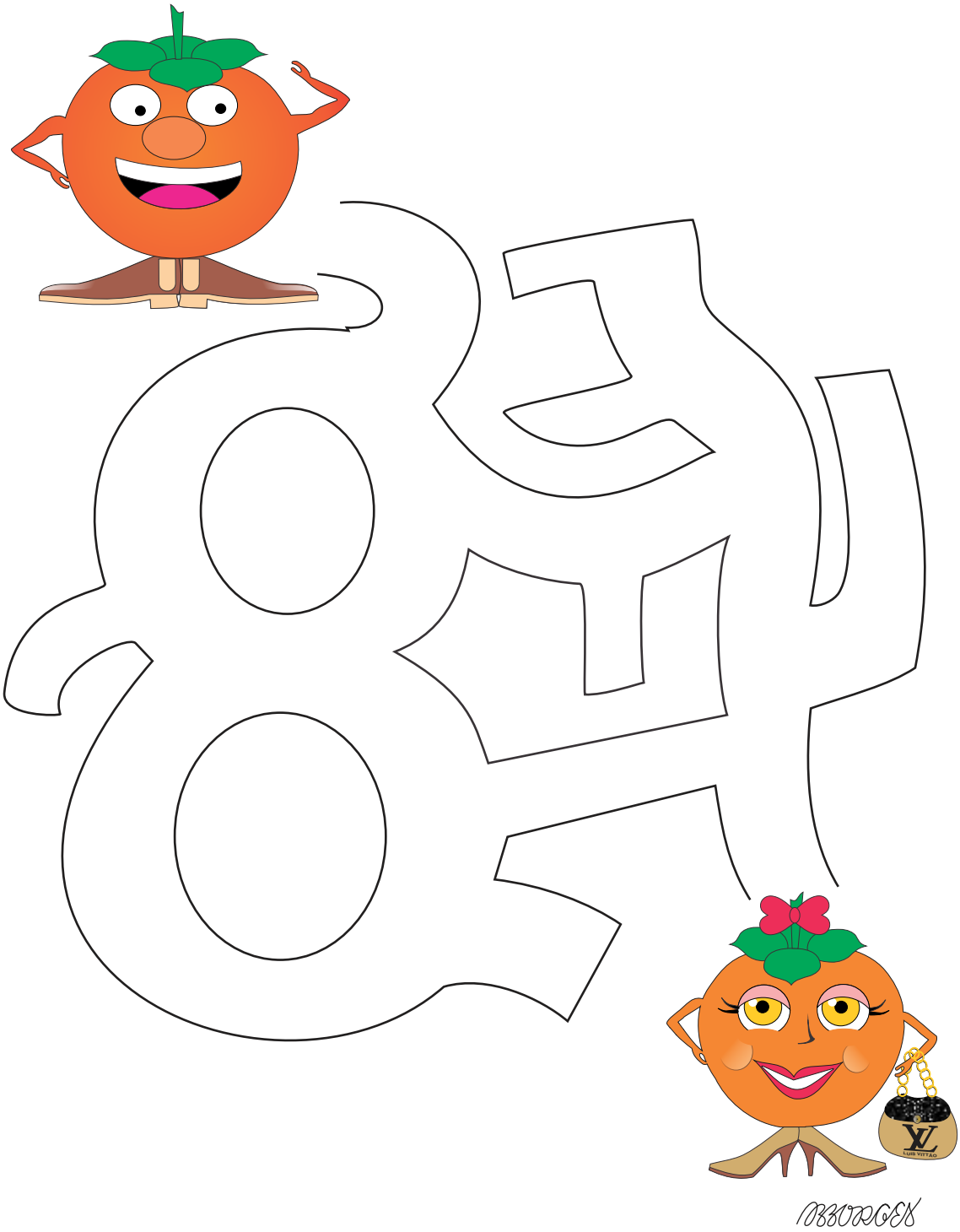

Vamos ajudar o Cacá a encontrar a Caquiane no labirinto!

VAMOS FAZER CONTAS

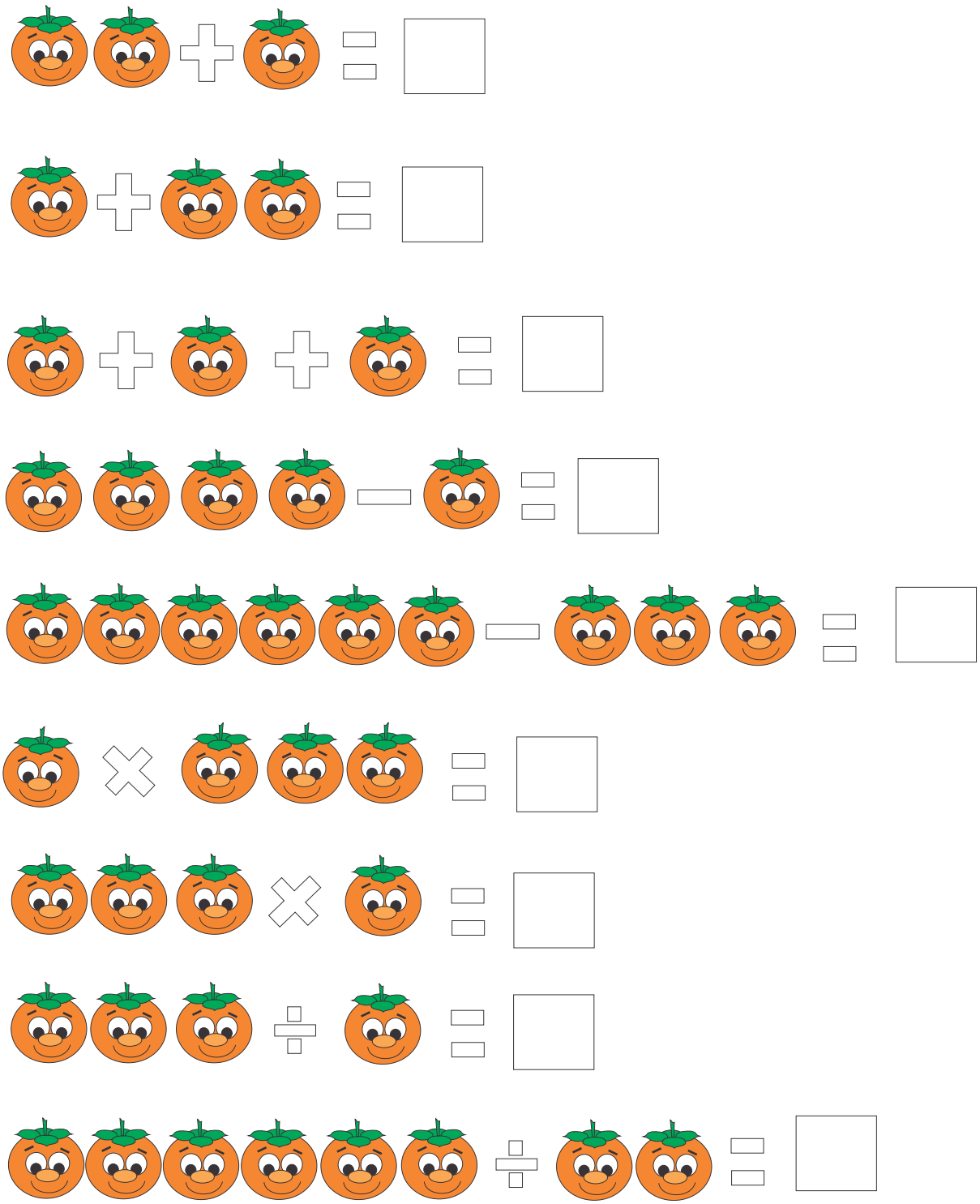

Marque nos quadradinhos, o número de caquizinhos!

Escola do SABOR CEAGESP

Centro de Qualidade em Horticultura

CEAGESP

JOGO DO 4 ERROS

Vamos achar os 4 erros entre os quadros 1 e 2!

Quadro1

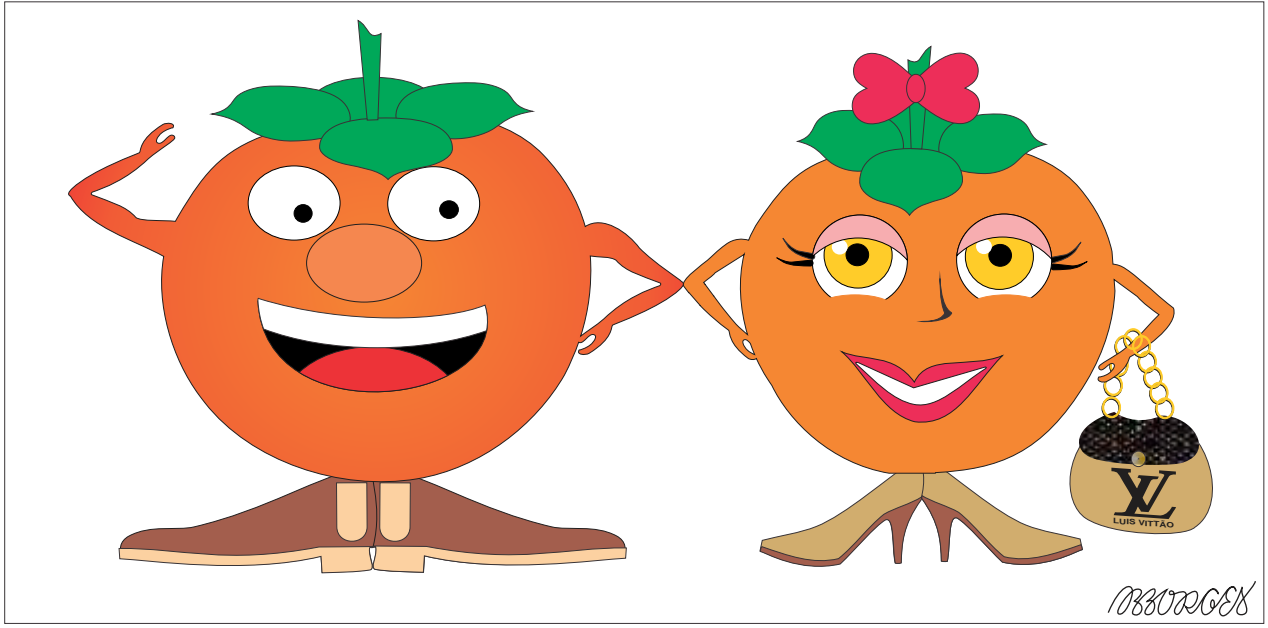

Quadro2

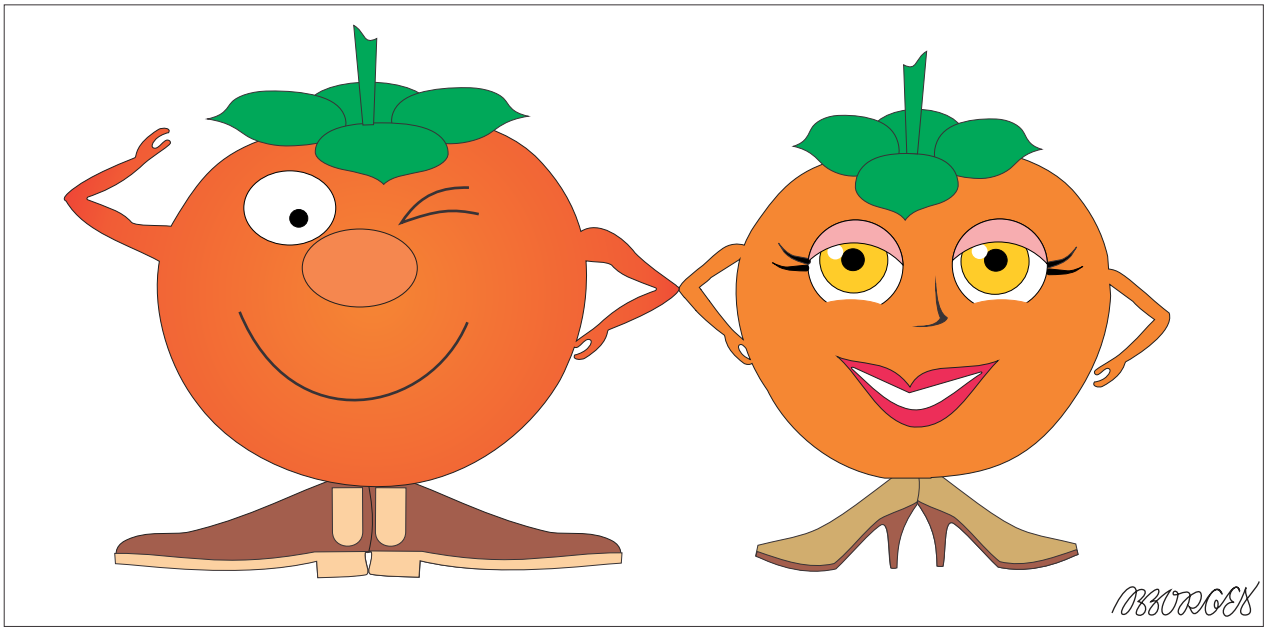

PARA COLORIR

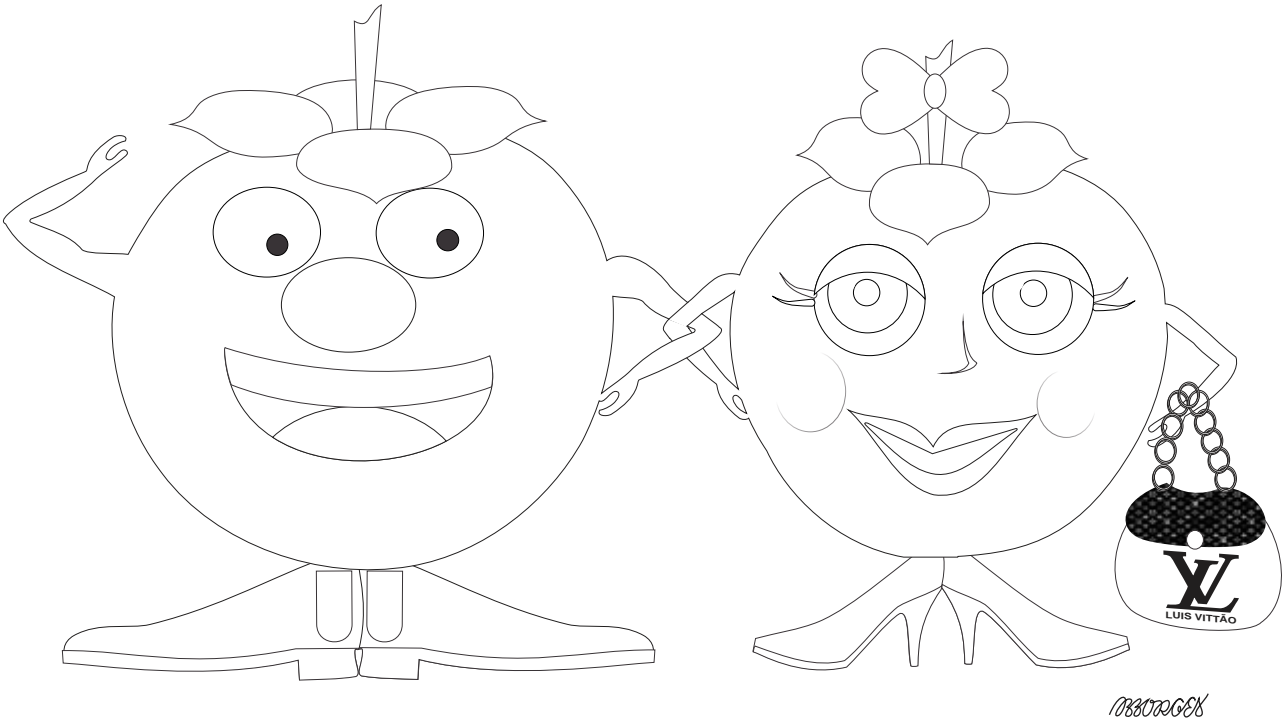

Com lápis de cor, giz de cera ou tinta, vamos colorir o casal Caqui!

PARA UNIR OS TRACINHOS

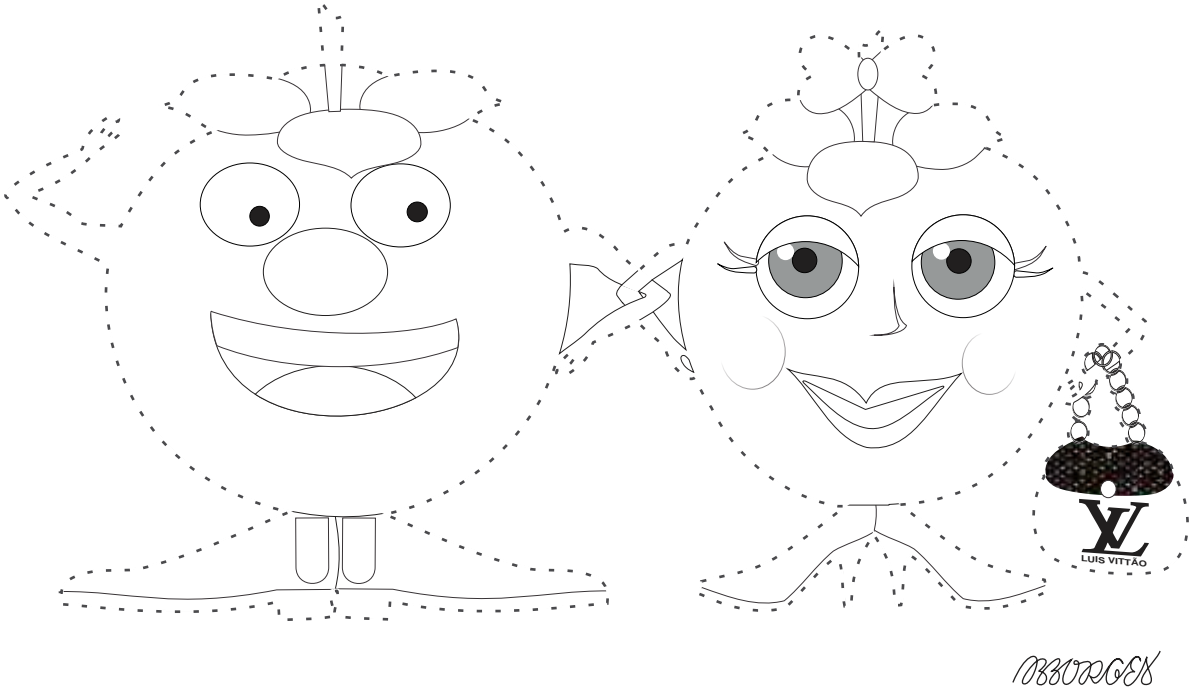

Com lápis ou caneta vamos completar e depois colorir o casal Caqui!

QUEBRA-CUCA

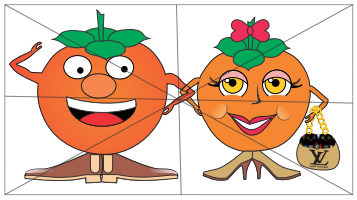

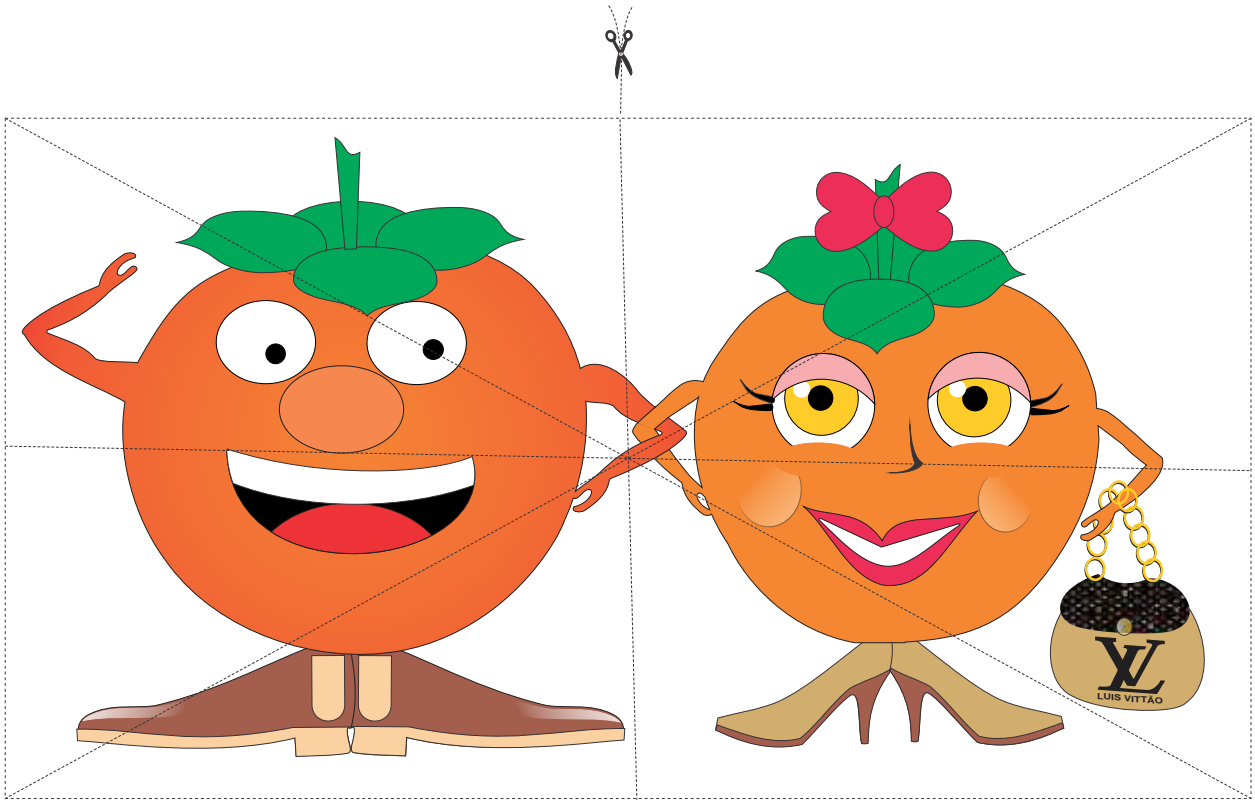

Vamos recortar nas linhas pontilhadas e depois montar o quebra-cuca do casal caqui

SOMBRA

Vamos descobrir qual sombra é **diferente** do desenho do casal Caqui e marcar com um (X)!

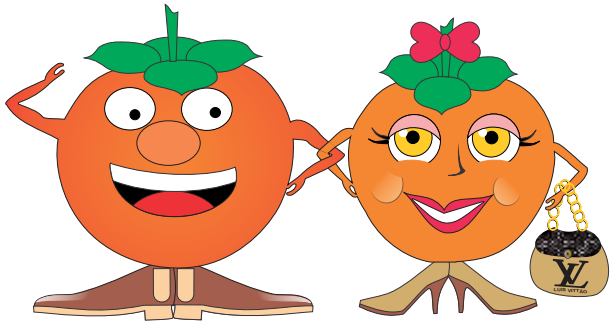

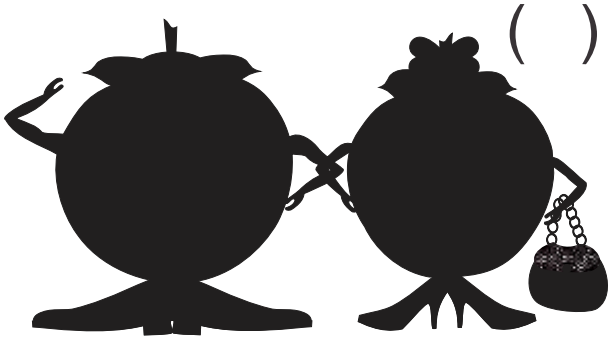

( )

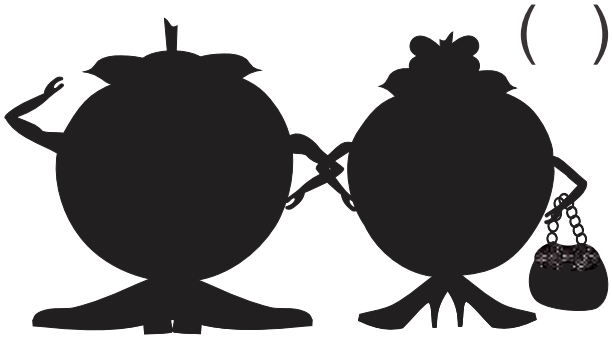

( )

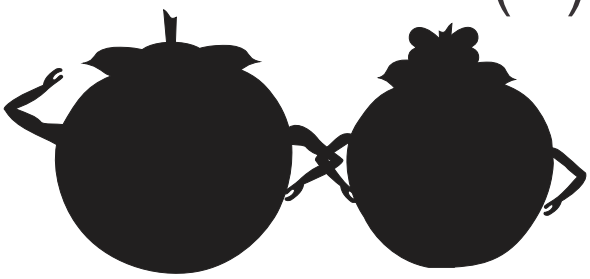

( )

LINHAS

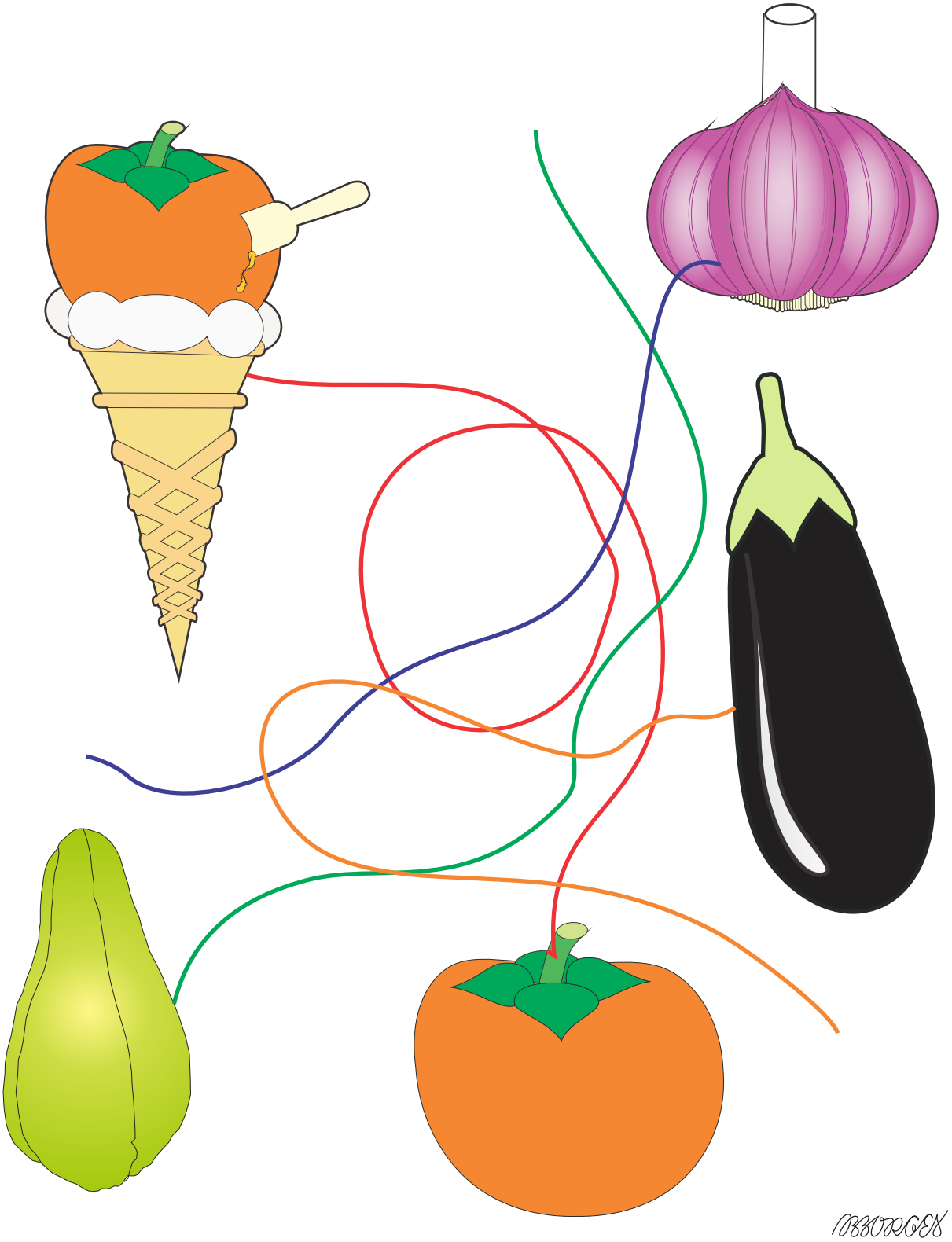

Que confusão! Seguindo as linhas, você saberá do que foi feito o sorvete!

SOMBRA

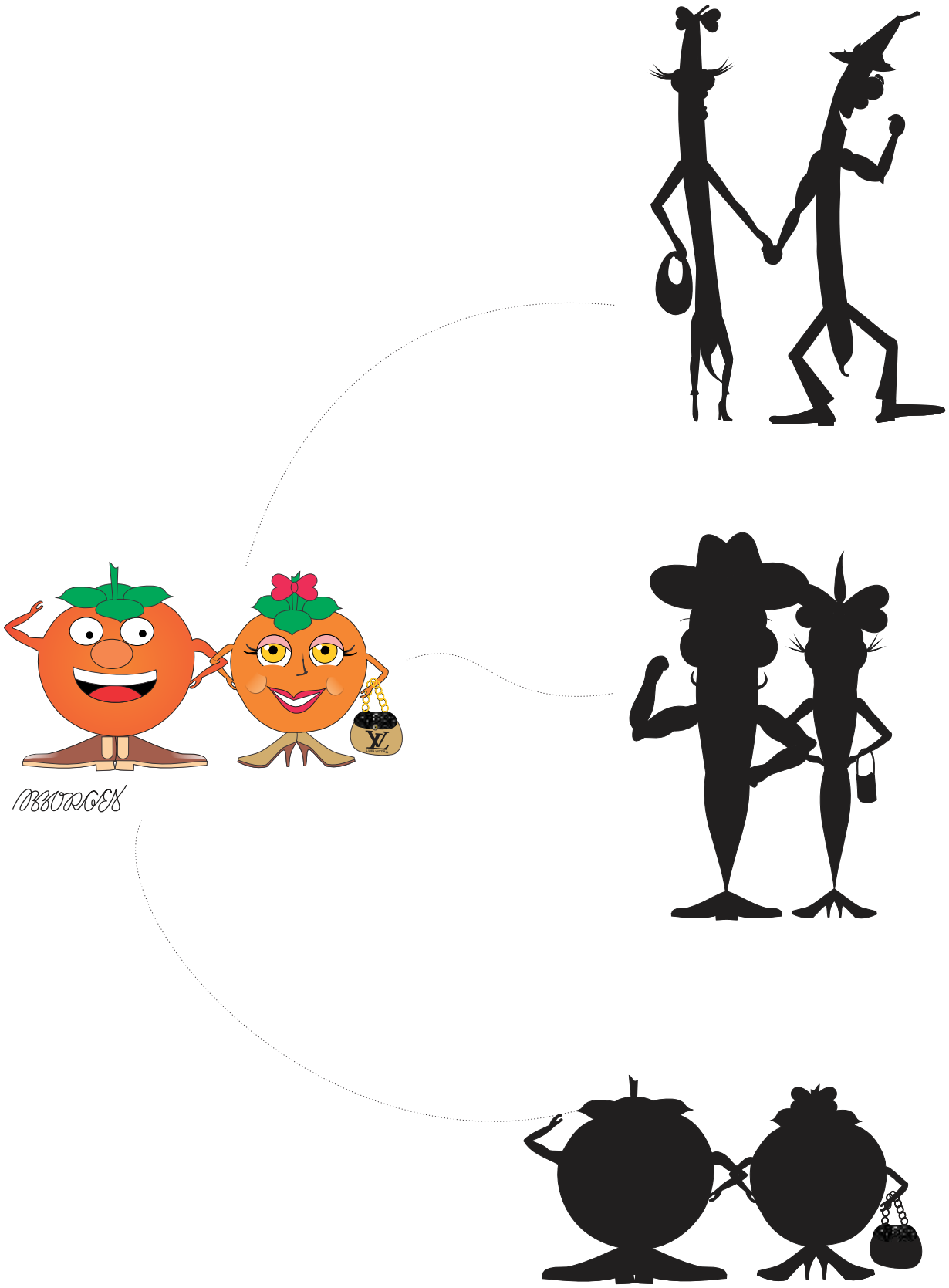

Vamos descobrir qual sombra é **igual** ao desenho do casal Caqui e completar a linha!

CAÇA-PALAVRAS

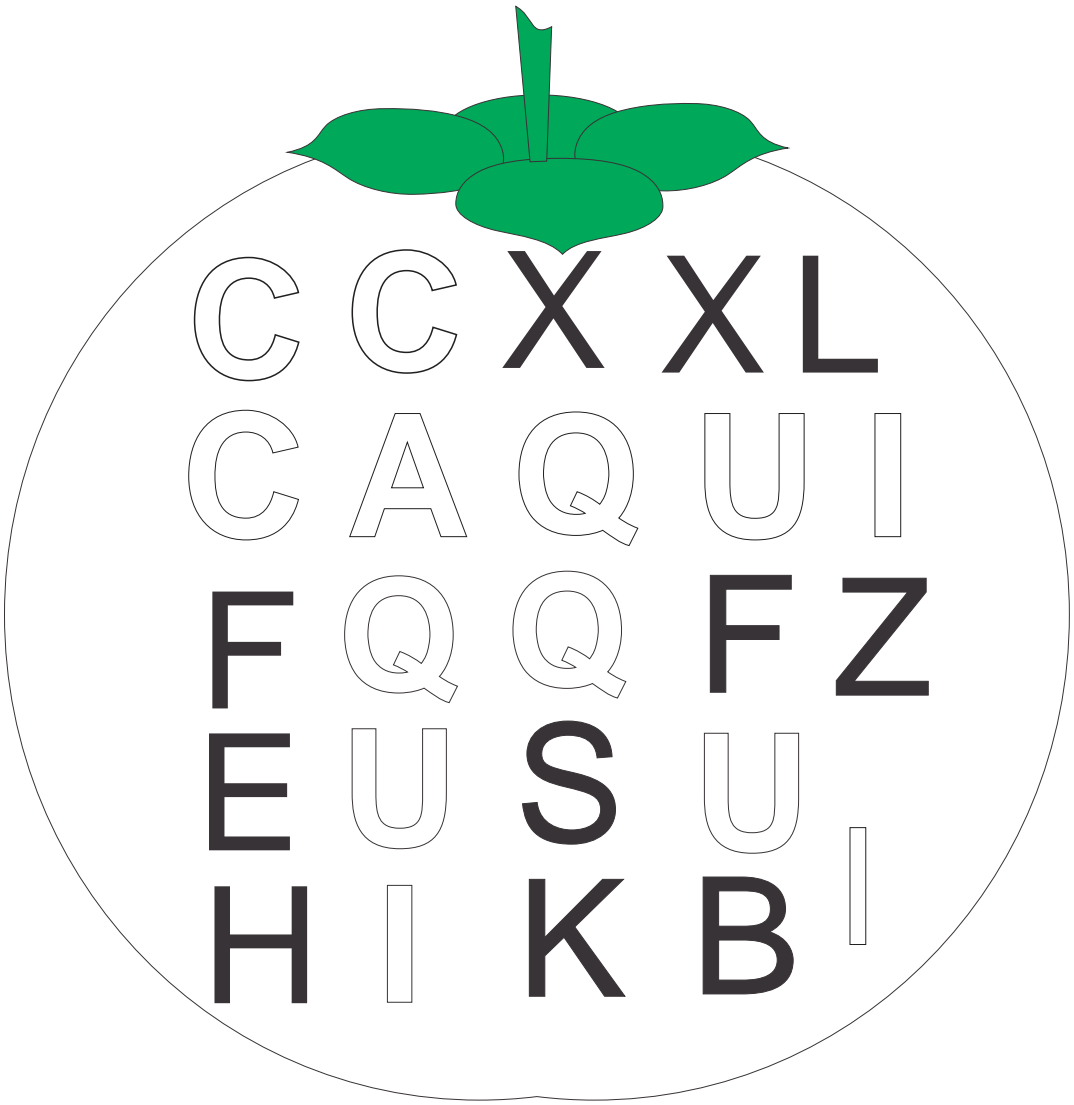

Vamos descobrir os três caquis dentro do caqui (desenho)
Obs.: Leia na horizontal, vertical e transversal.

Horizontal

Transversal

Vertical

PINTE O MAPA

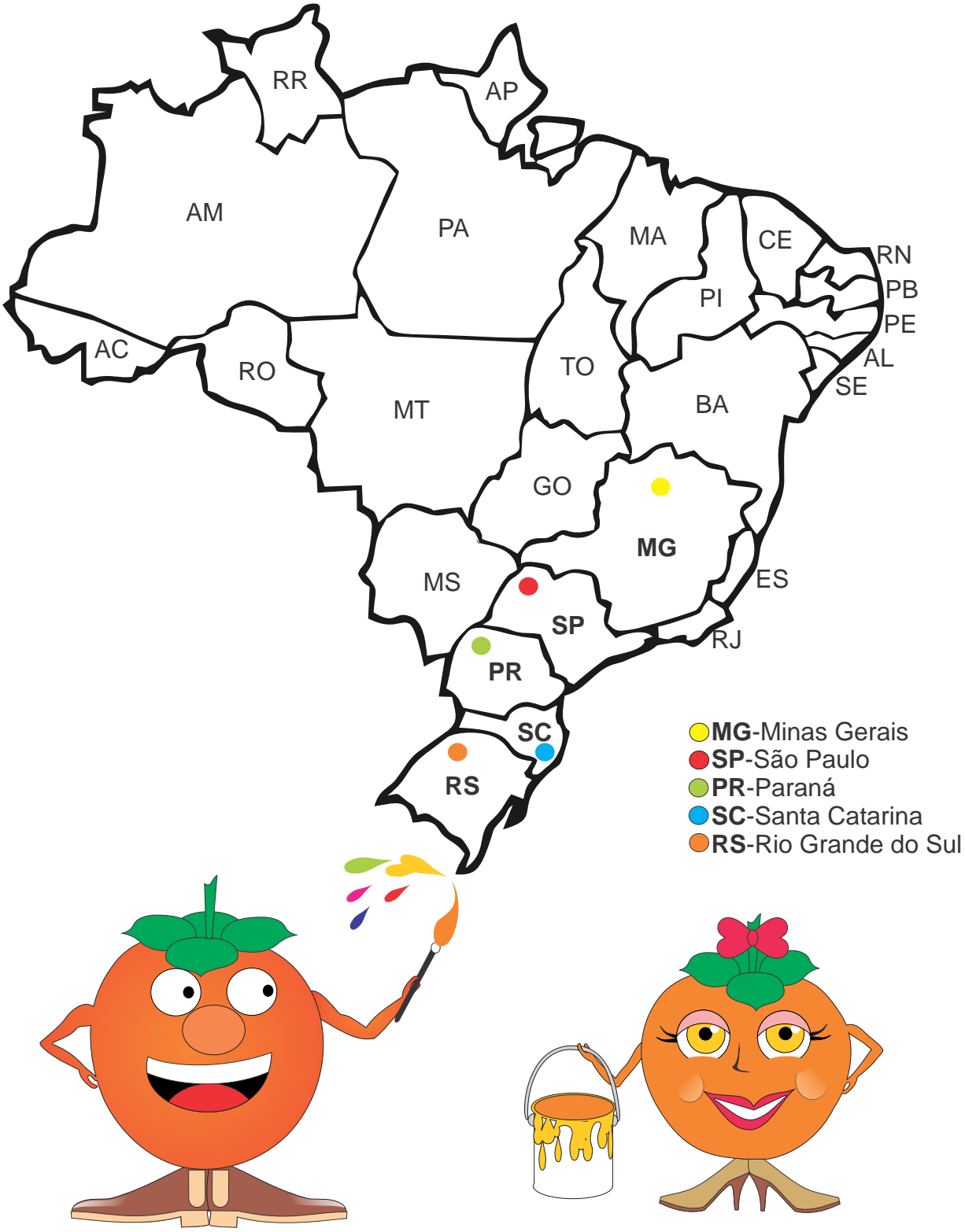

Vamos pintar os principais estados produtores de caqui!